date :

rénom :

Les cercles (3)

Trace des cercles en respectant le rayon indiqué.

Rayon = 4 cm	Rayon = 3 cm
Rayon = 1 cm	Rayon = 2 cm
Rayon = 1,5 cm	Rayon = 2,5 cm